Nombres et quantités : de 0 à 100

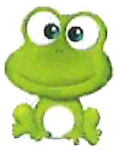

1

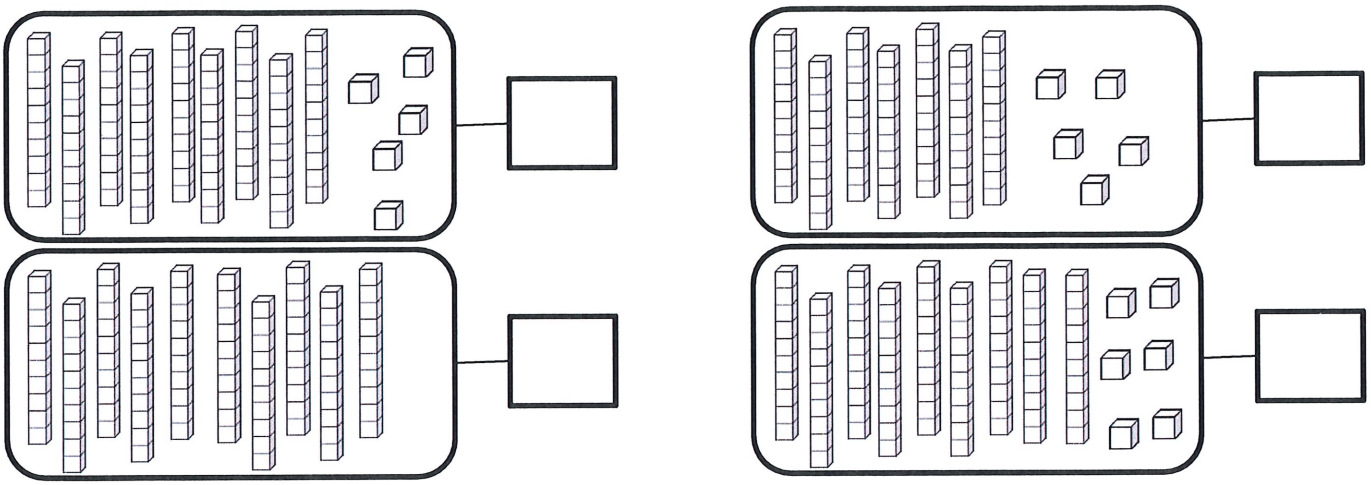

Complète avec le bon nombre :

2

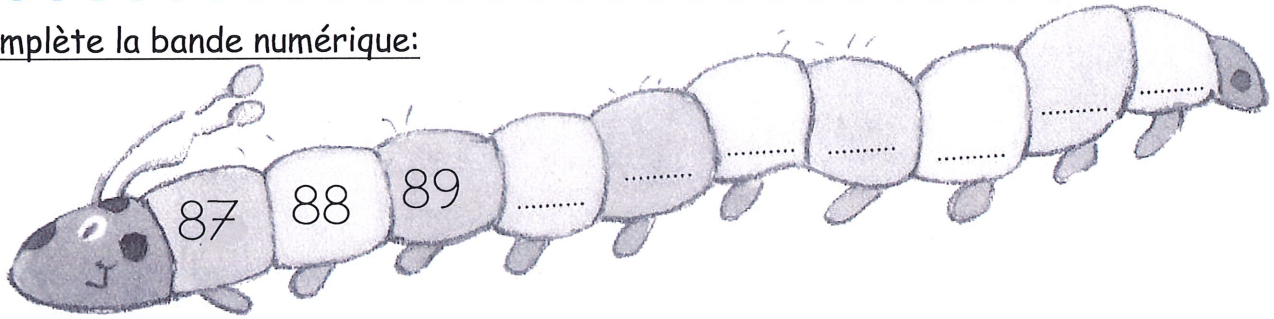

Complète la bande numérique:

Nombres et quantités : de 0 à 100

1 Complète les cases grises du tableau des nombres

	51								
						66			
		72							
80					85				
									99

2

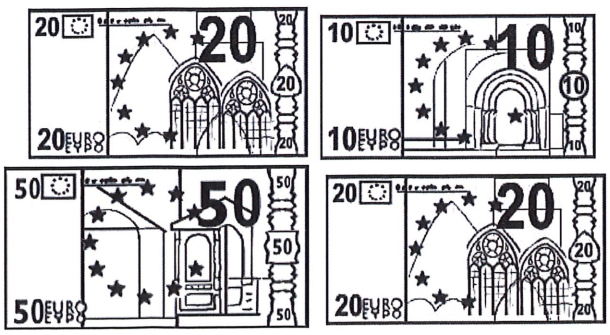

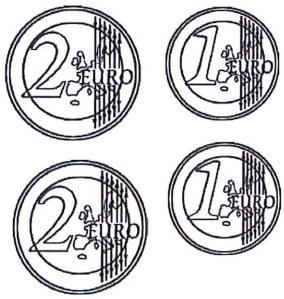

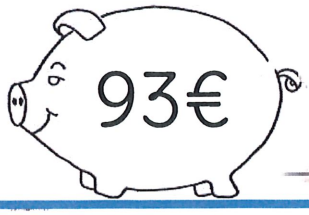

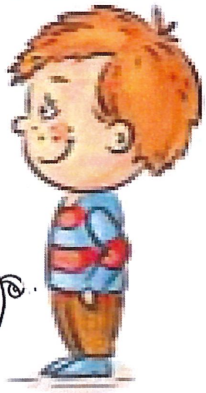

Colorie les pièces et billets correspondants à la somme dans la tirelire :